2ª SÉRIE

CANAL SEDUC-PI2

PROFESSOR (A):	DISCIPLINA:	AULA Nº:	CONTEÚDO:	TEMA GERADOR:	DATA:
ADRIANO RAMALHO	GEOGRAFIA	05	TERRITÓRIO BRASILEIRO (CONTINUAÇÃO)	PAZ NA ESCOLA	13.03.2020

Canal Educação
PROGRAMA DE MEDIAÇÃO TECNOLÓGICA

ATIVIDADE

01-

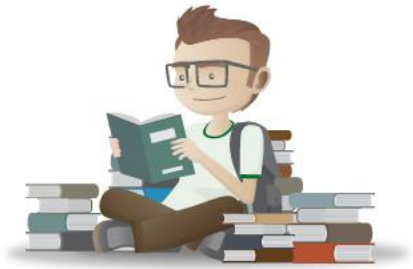

Cite e explique dois fatores que contribuíram para a expansão da economia cafeeira no Brasil.

O primeiro fator que podemos mencionar foi a crise da economia açucareira no século XVIII no Brasil assim o café foi a salvação encontrada para esse problema.

O segundo fator foi a luta pela independência do Haiti que era um importante exportador cafeeiro para os europeus que, a partir do século XIX, passou a adquirir esse produto do Brasil, alavancando as vendas desse produto.

ATIVIDADE

02-

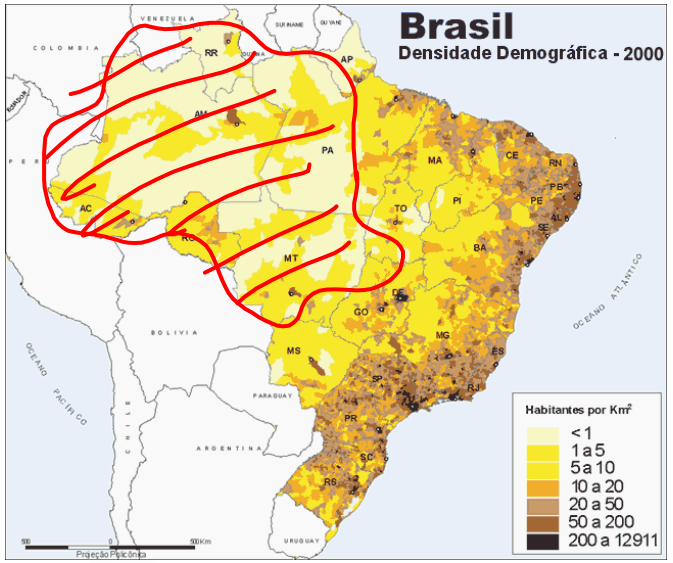

A população do Brasil é:

a) ~~regularmente~~ distribuída no território. F

b) irregularmente distribuída no território.

c) de ~~elevado~~ crescimento vegetativo. F

d) de crescimento vegetativo ~~nulo~~ ou ~~negativo~~. F

e) com altíssima densidade demográfica. F

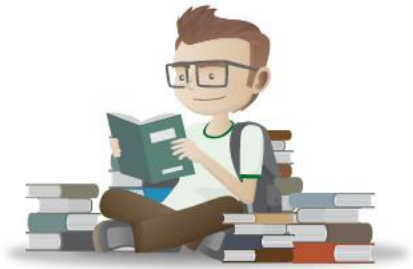

Em razão de sua larga extensão no sentido leste-oeste, o Brasil apresenta uma variação grande de fusos horários, totalizando quatro regiões distintas..

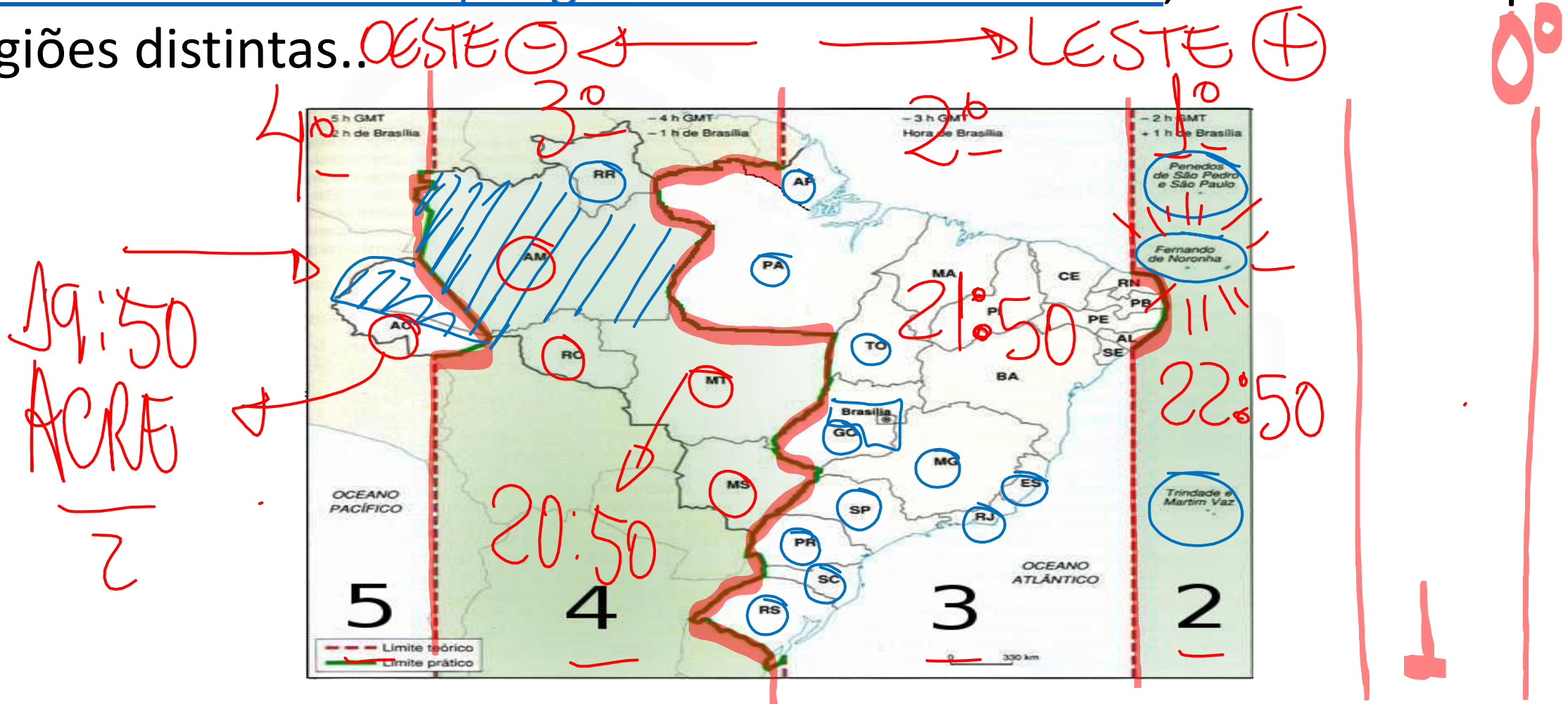

O primeiro fuso está duas horas atrasado em relação ao Meridiano de Greenwich (-2GMT, portanto) e abrange apenas as ilhas do Atlântico.

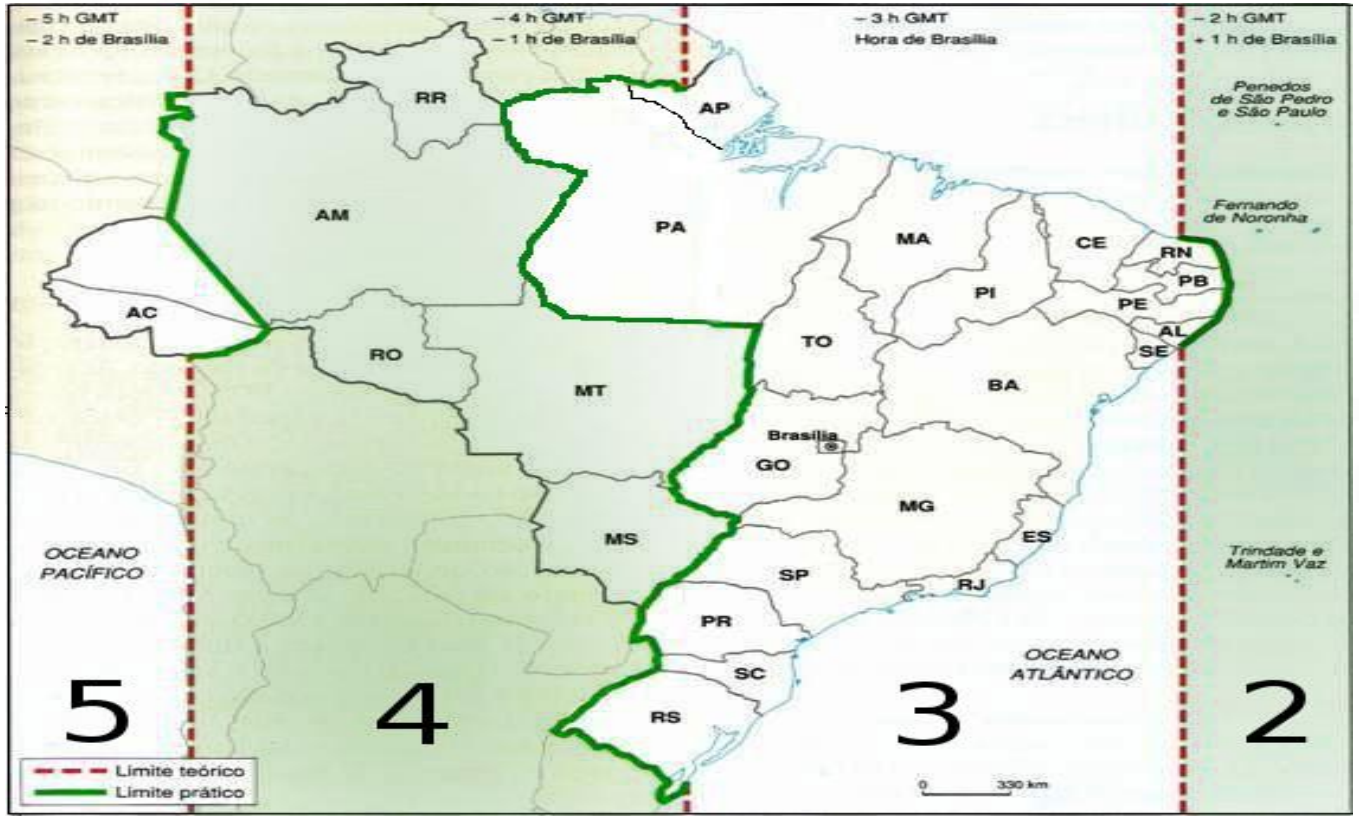

O segundo e mais importante fuso (-3GMT) abrange a maioria dos estados brasileiros, incluindo o Distrito Federal e a capital Brasília, sendo, portanto, o horário oficial do país.

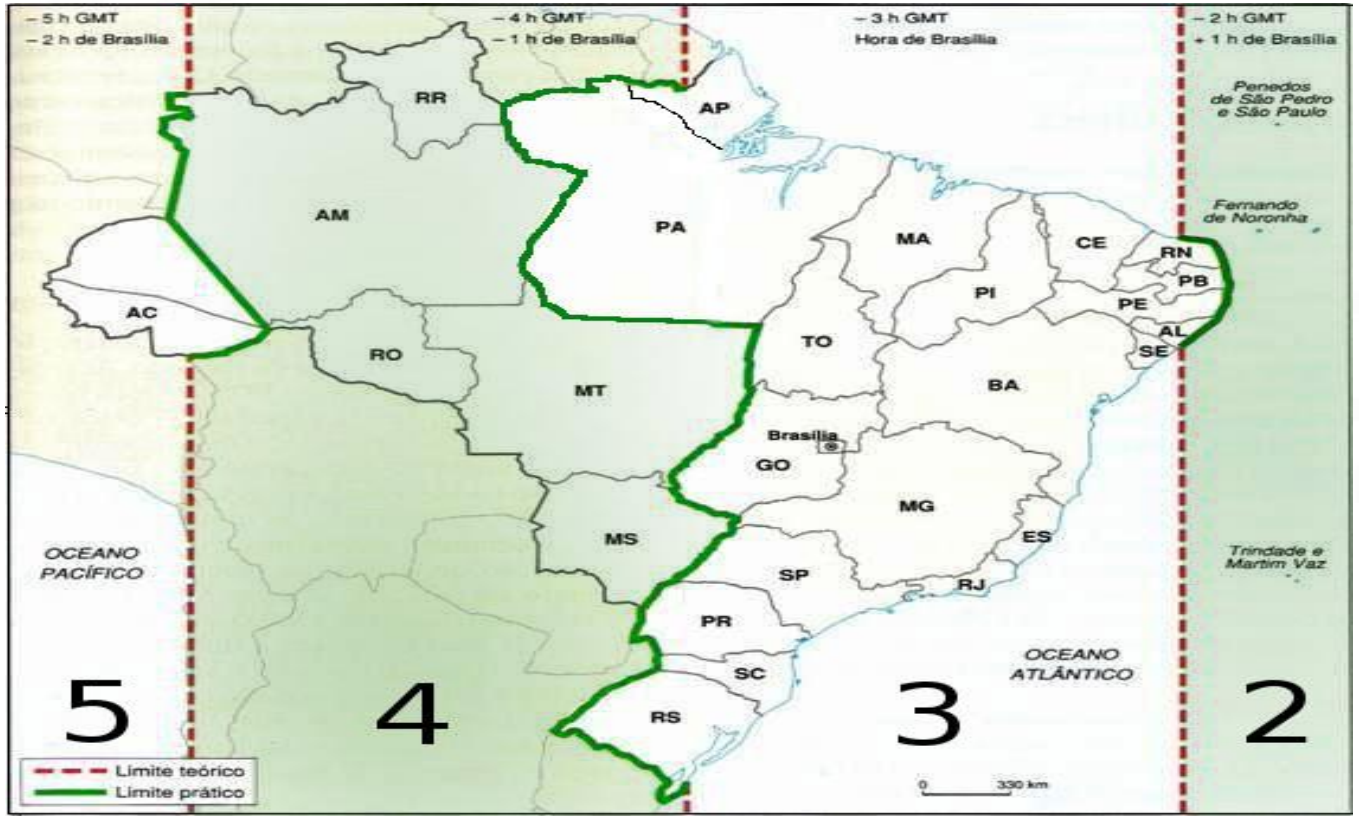

O terceiro fuso (-4GMT) abrange alguns estados a oeste, a saber: Mato Grosso, Mato Grosso do Sul, Rondônia, Roraima e a maior parte do Amazonas.

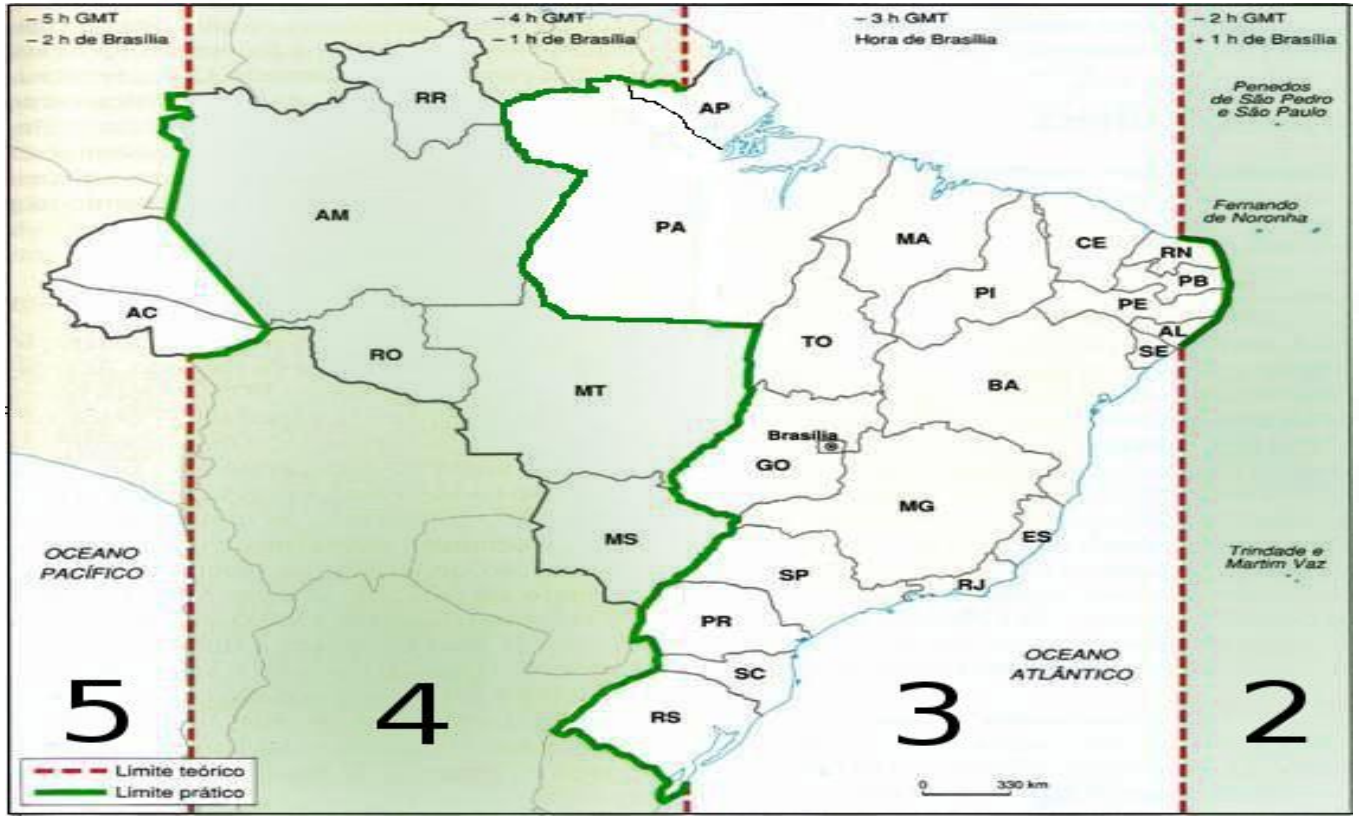

Já o quarto fuso (-5GMT) abrange uma pequena parte oeste do Amazonas e o estado do Acre

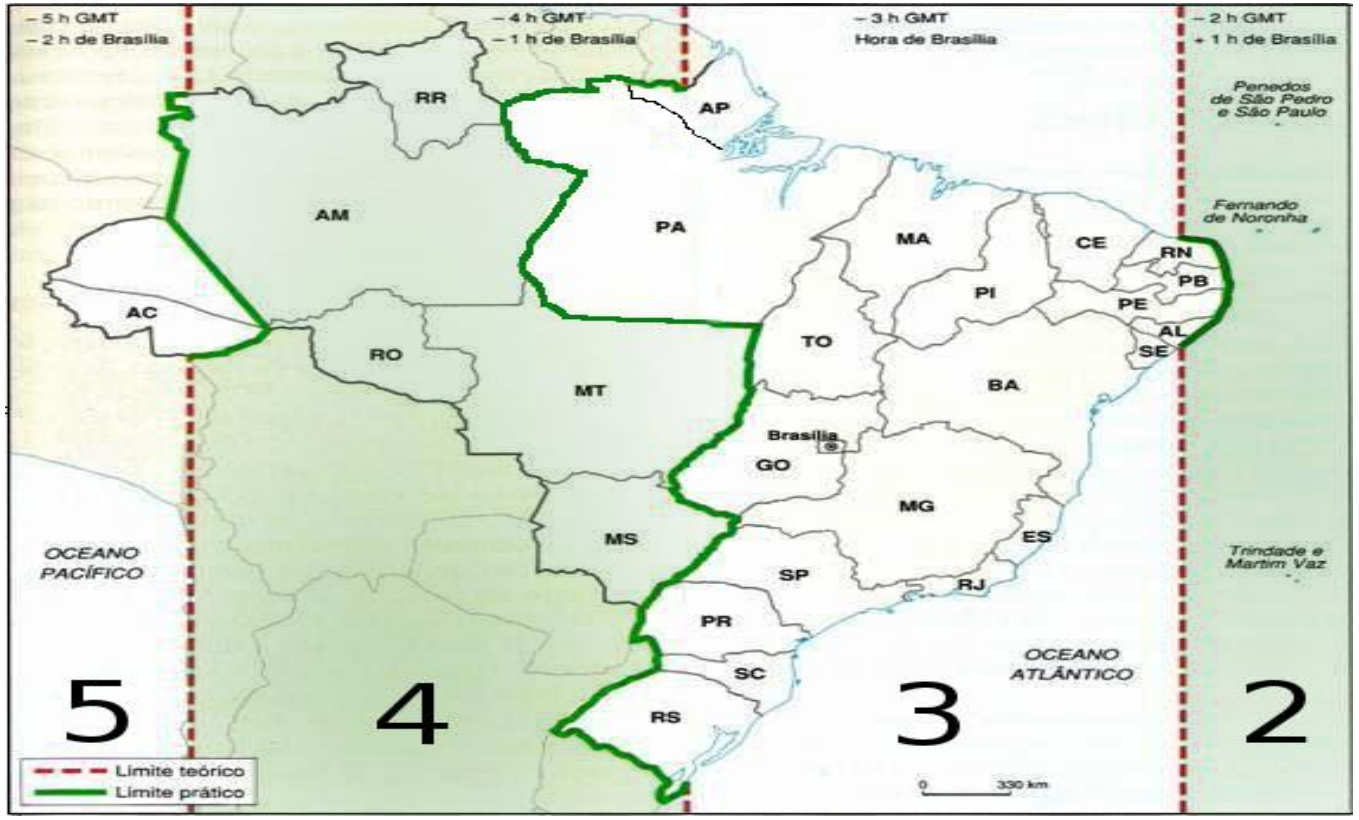

ATIVIDADE

01-

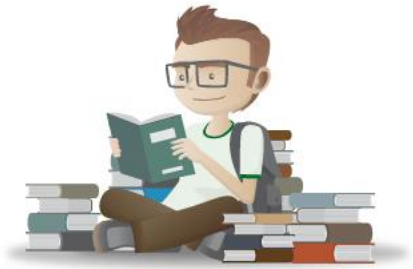

O Brasil possui uma relativa diversidade em termos de horas legais, ou seja, aqueles horários oficialmente adotados para as diferentes localidades. Essa característica pode ser explicada por um fator territorial brasileiro e um aspecto geofísico da Terra, que são, respectivamente:

OESTE-LESTE

a) ampla extensão longitudinal – movimento de rotação DIAS E NOITES

b) posição territorial específica – formato geoide do planeta

c) longa distanciação norte-sul – movimento em torno do sol

d) expansão colonial interna – transformações geomorfológicas

e) fragmentação sociopolítica – deslocamento aparente do sol

ATIVIDADE

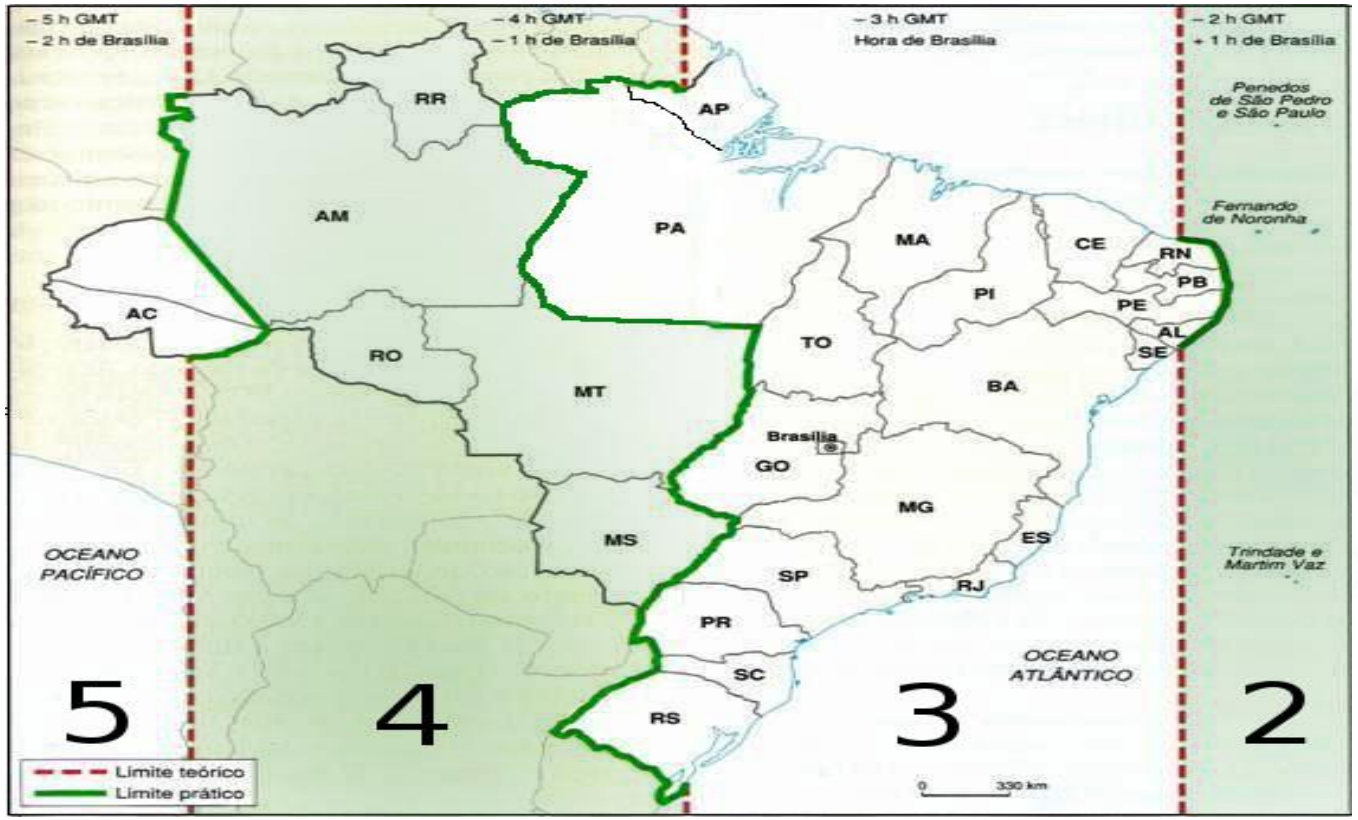

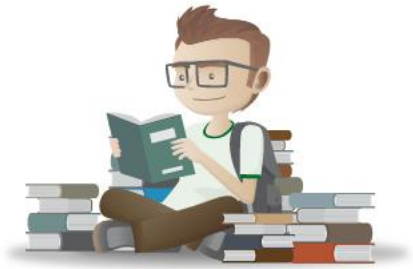

- Analise o mapa de fusos horários a seguir:

ATIVIDADE

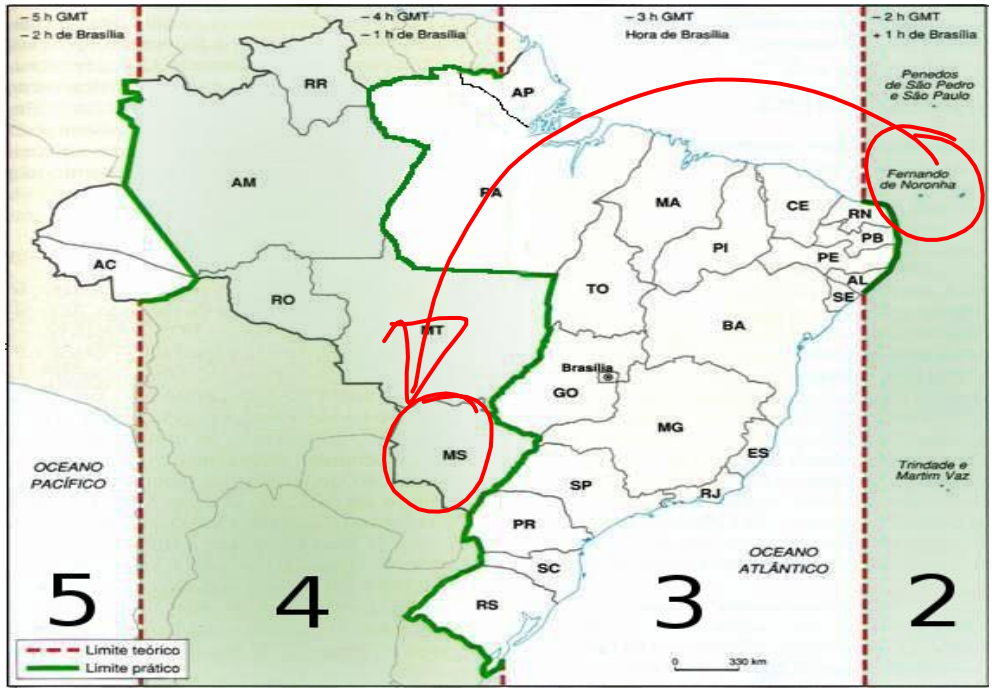

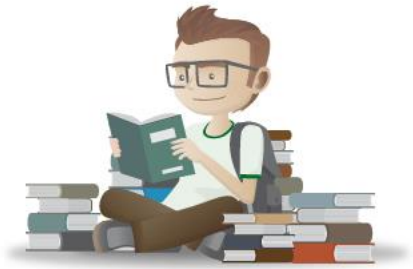

Supondo que um passageiro saia às 7h da manhã de Fernando de Noronha (PE) com destino a Campo Grande (MS) para uma reunião e sabendo-se que a viagem teve duração de 6 horas e 30 minutos, assinale a alternativa que apresenta, corretamente, o horário local em que o passageiro deve chegar a Campo Grande (MS).

a) 05h30min

b) 09h30min

c) 10h30min

d) 11h30min

e) 13h30min